PRACOVNÍ LIST

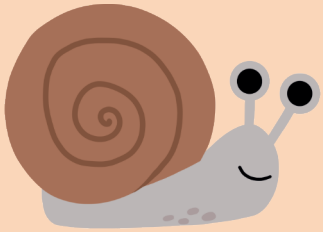

ŠNEK A JEHO KAMARÁDI

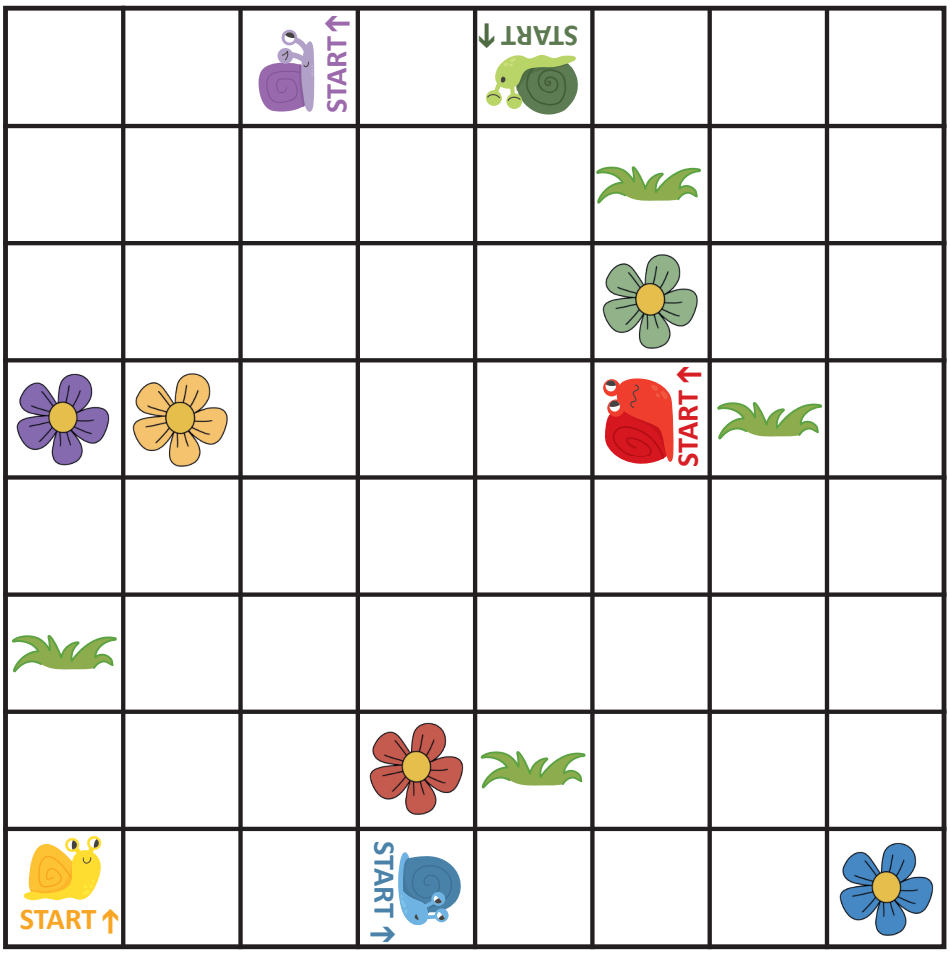

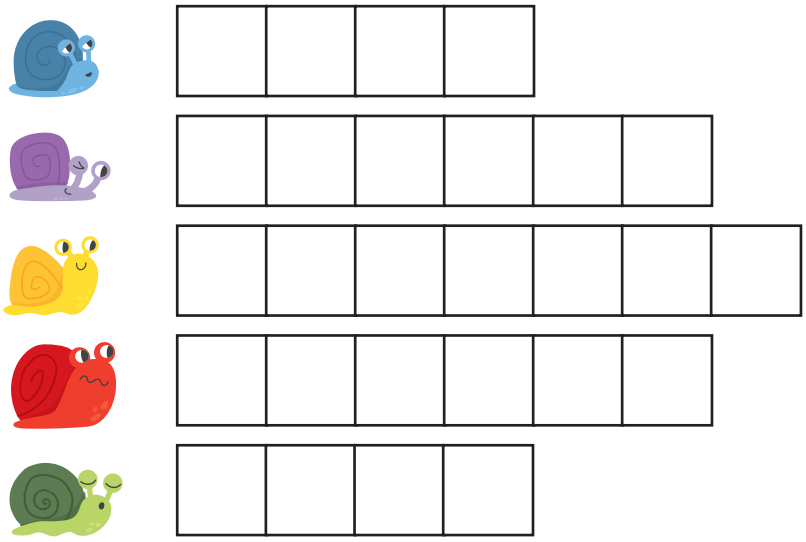

Vyznačte všechny cesty pastelkami v pracovním listě a do tabulky zapište cestu šipkami ← ↑ → .

KOHTLA-JÄRVE LASTEAED Kärgukõ

Spolufinancováno Evropskou unií

MALÁ TECHNICKÁ UNIVERZITA